Name: _____ Datum: _____

1 Unterteile die Figur geschickt und berechne den Flächeninhalt.

a)

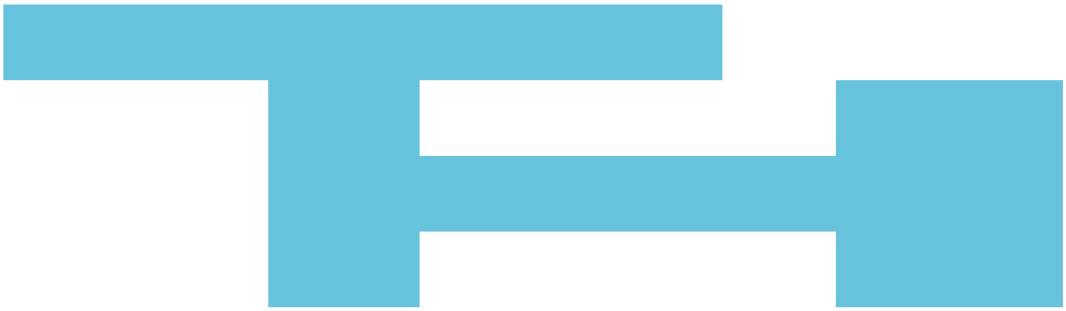

b)

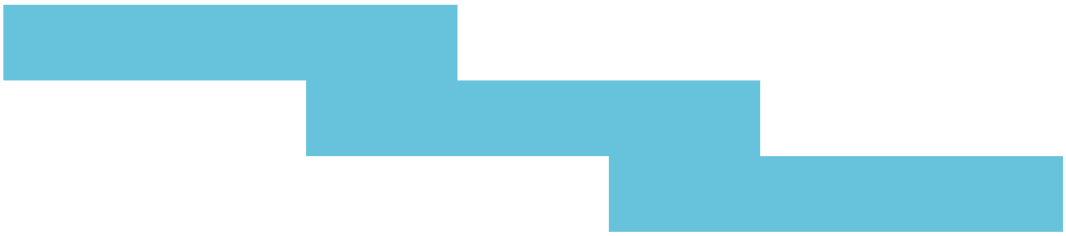

c)

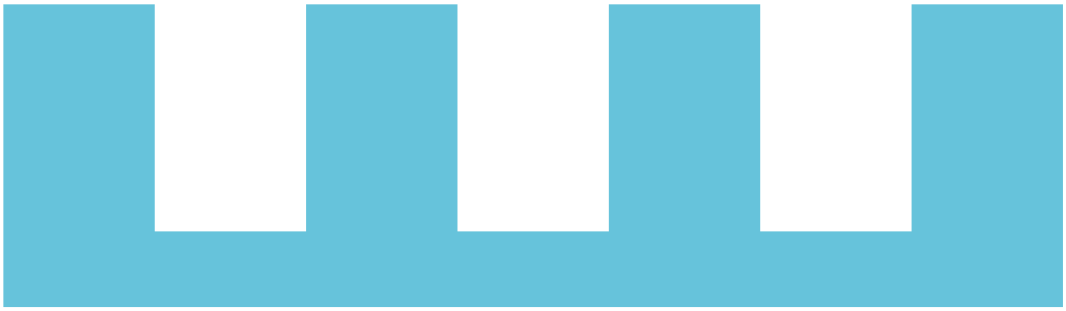

d)

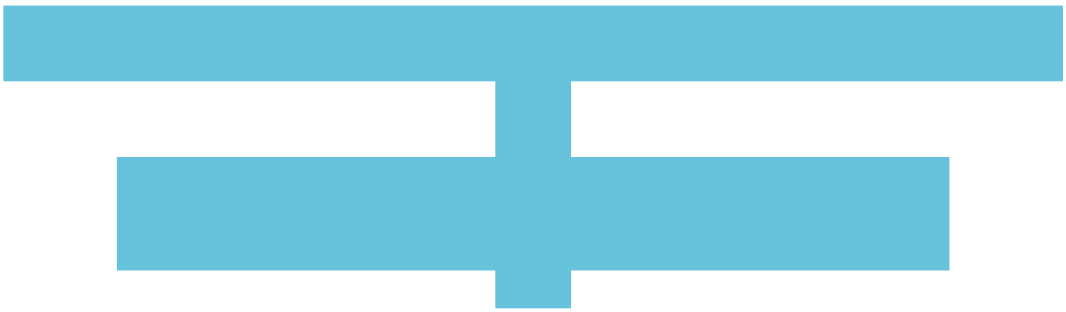