Name: _____ Datum: _____

1 Unterteile die Figur geschickt und berechne den Flächeninhalt.
<u>Hinweis:</u> *Du benötigst kein Lineal. Eine Kästchenlänge beträgt 0,5 cm.*

a)

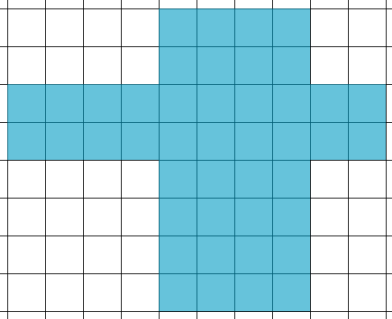

b)

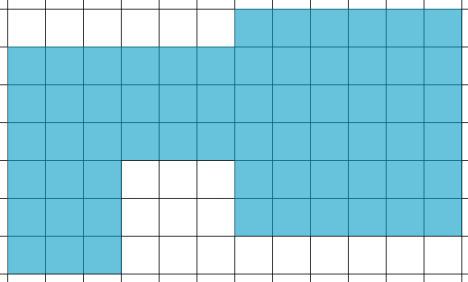

c)

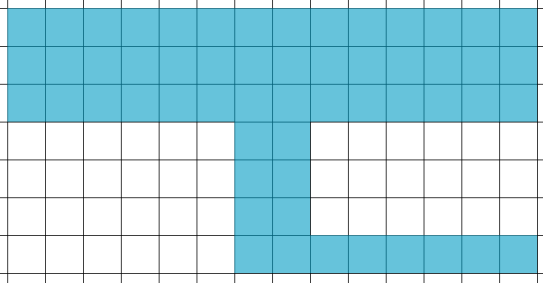

d)

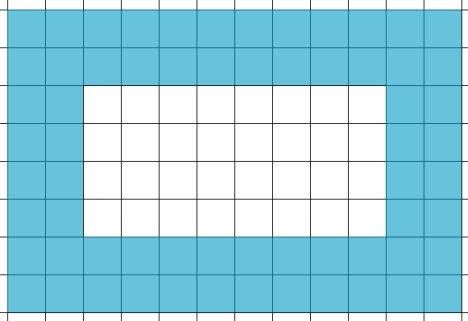